نمونه سؤالات فصل یازدهم ریاضی – اوّل دبستان

معلّم : پگاه برزافشان

۱ –

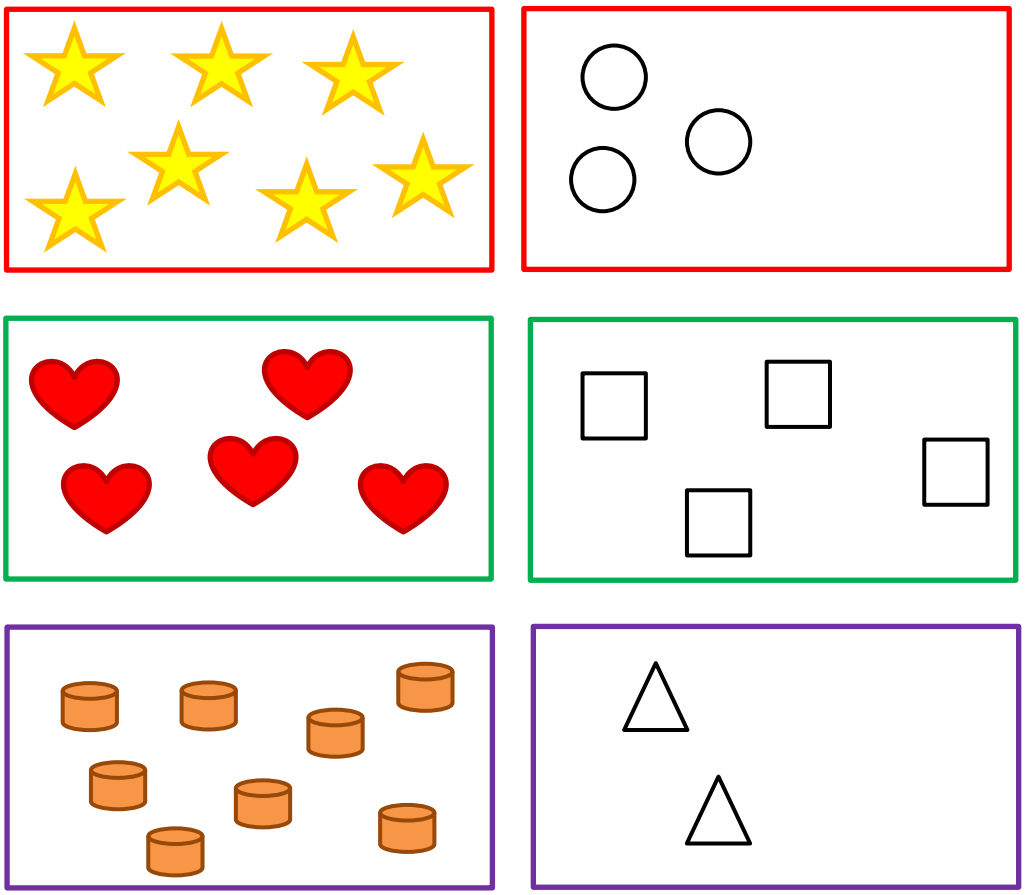

دلبندم در سمت راست آنقدر شکل بکش که تعداد آن با دسته ی سمت چپ برابر شود.

۲–

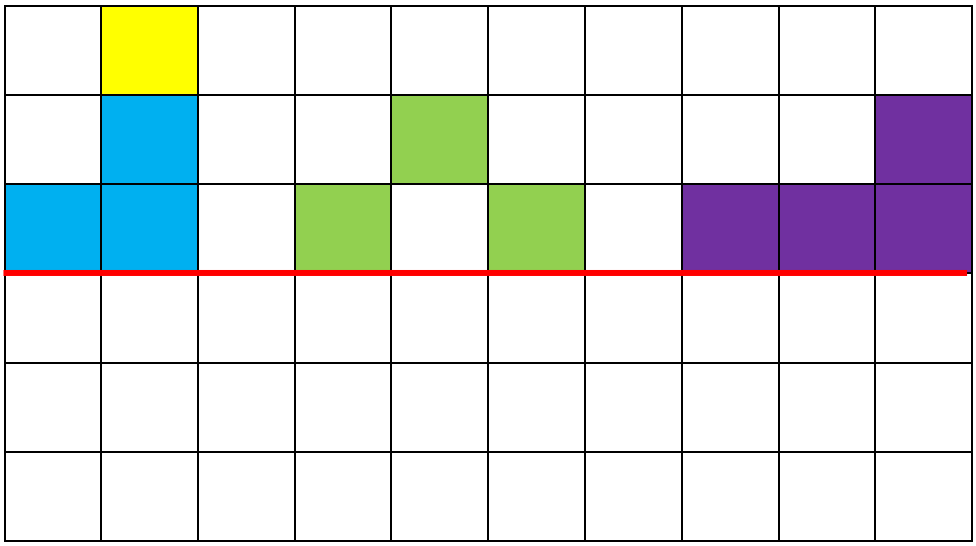

الگو را ادامه بده.

۳–

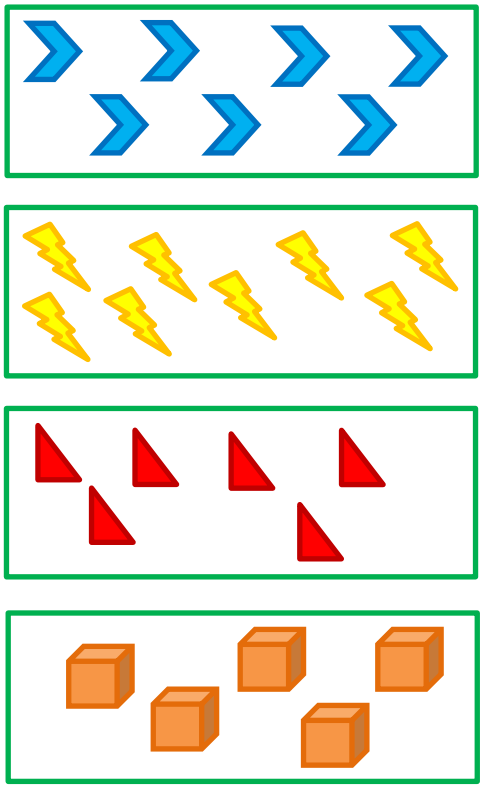

عزیزم هر عدد را به دسته ی مربوط به خودش وصل کن.

۸

۵

۶

۷

۴-

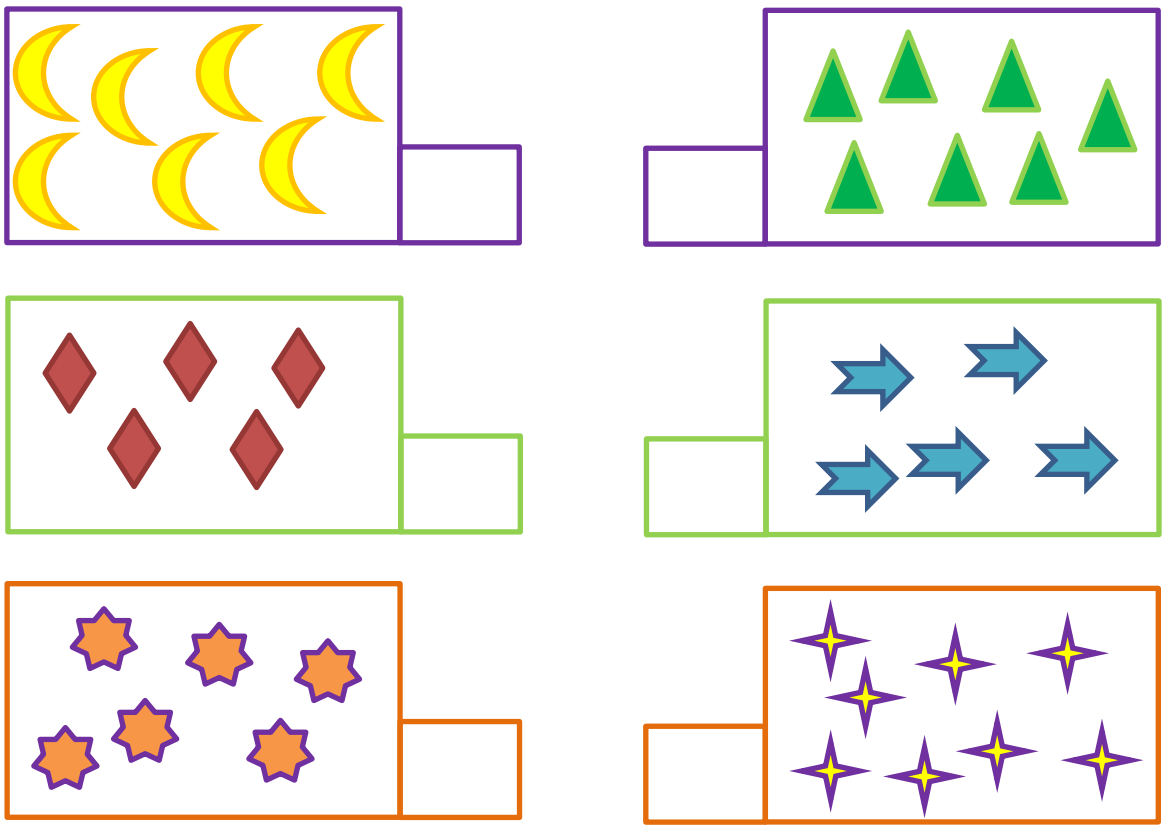

عدد هر قسمت را بنویس. اگر تعداد دو طرف برابر است علامت مساوی (=) بگذار.

۵-

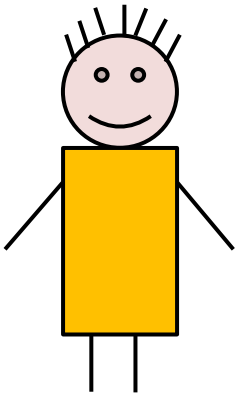

به کمک خط کش و شابلون نقاشی زیر را بکش.

۶–

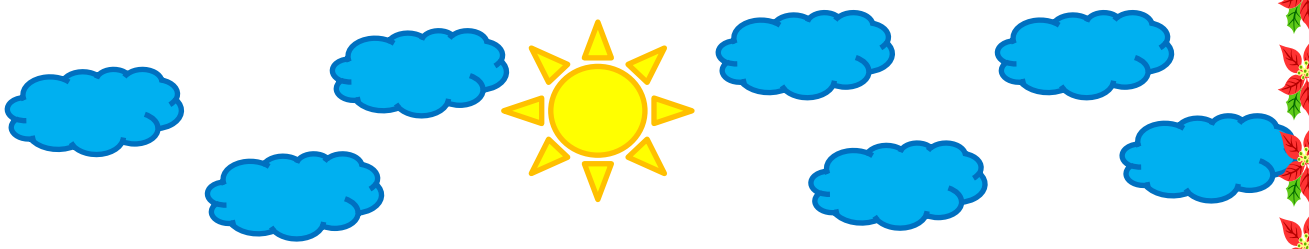

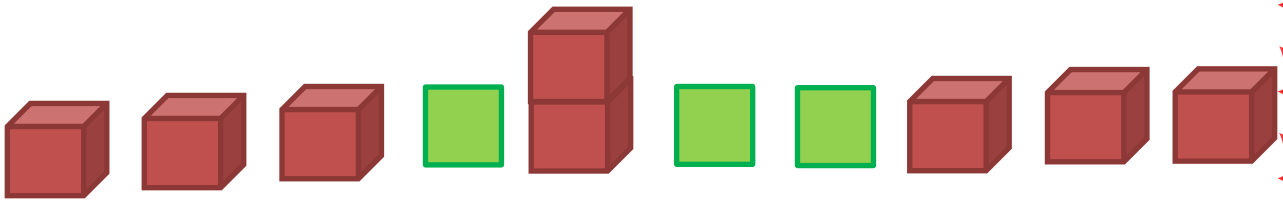

از هر شکل چند تا می بینی؟ عدد مربوط به آن را بنویس.

۷– به کمک خط کش در صفحه شطرنجی پایین یک نقّاشی بکش.

www.mandarsdaram.com