نمونه سؤالات فصل دوازدهم ریاضی – اوّل دبستان

معلّم : پگاه برزافشان

۱ –

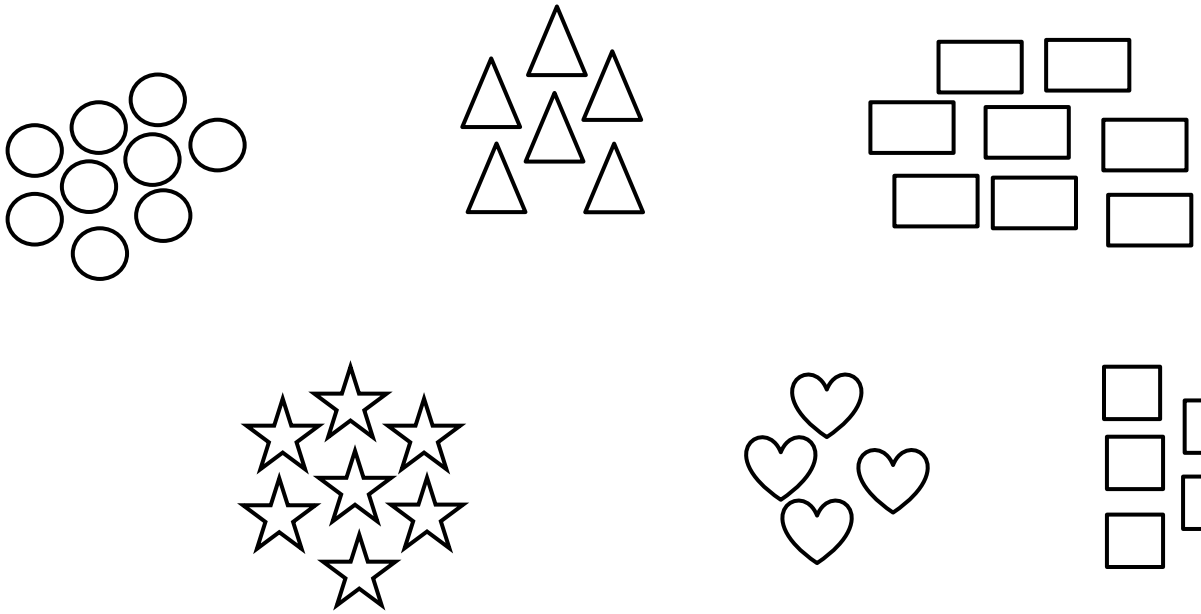

عزیزم عدد هر دسته را بنویس. حالا دور دسته ی بیشتر خط بکش و شکل های دسته ی کمتر را رنگ کن.

۲–

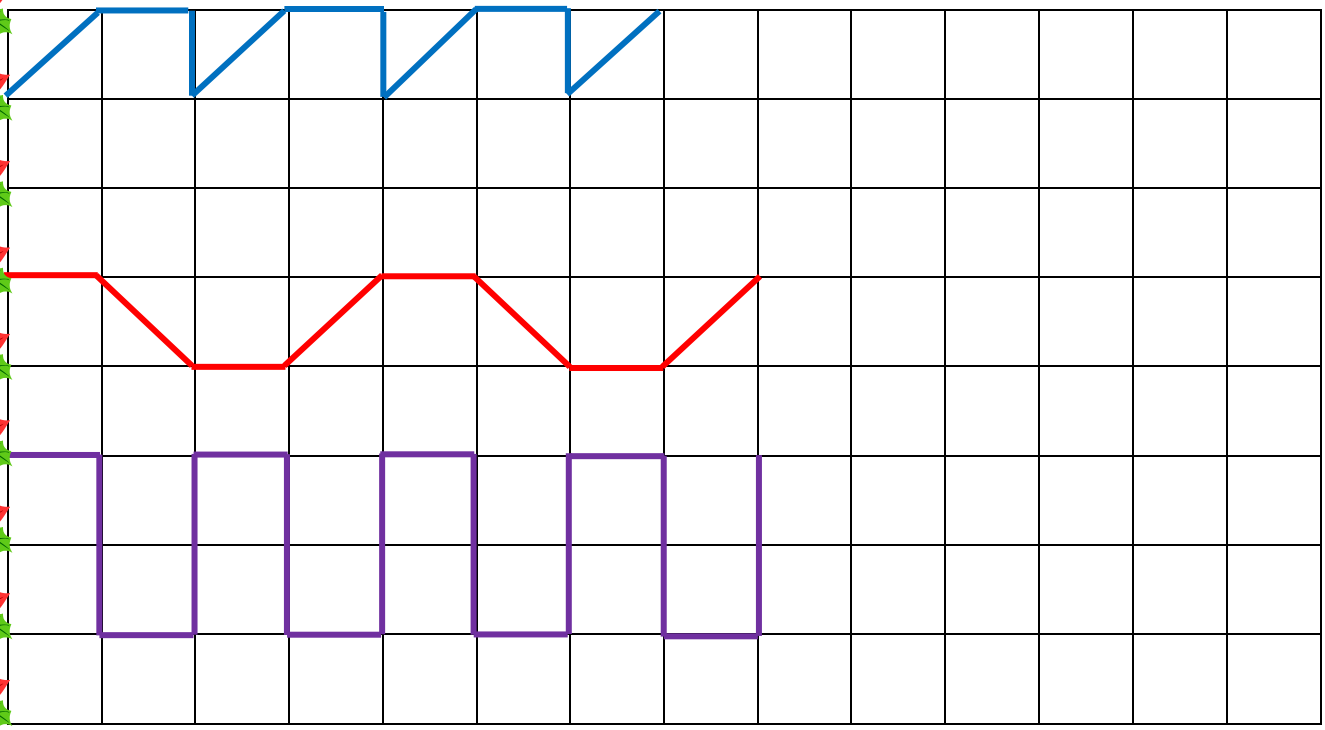

الگوی زیر را ادامه بده.

www.mandarsdaram.com

۳– عدد هر دسته را بنویس و علامت کمتر– بیشتر یا مساوی قرار بده.

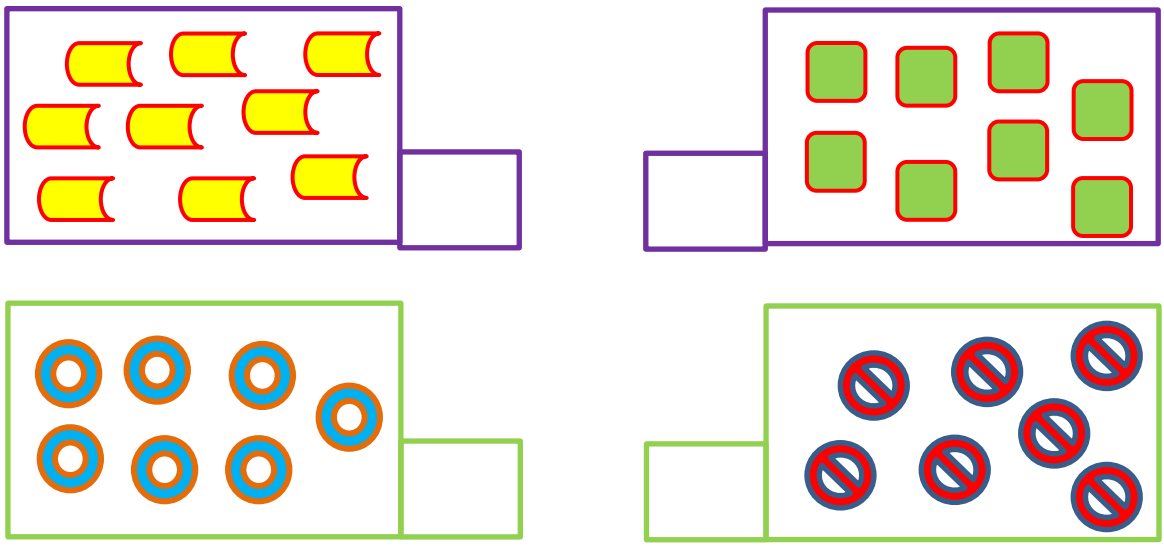

www.mandarsdaram.com

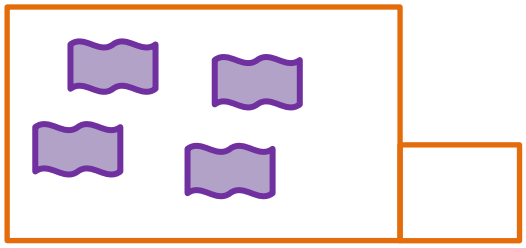

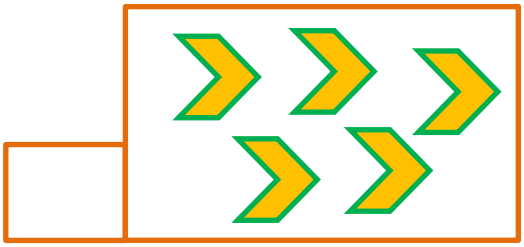

۴– جدول شگفت انگیز زیر را کامل کنید.

۶	۲	۹	۸	۳	۷	۱		۵
	۸	۱	۴	۹		۳	۲	۶
۴	۳		۲		۱		۹	۷
۵	۷	۳	۶	۴	۲	۹	۸	۱
۹	۴	۶	۳		۸	۷	۵	
۸		۲	۷	۵	۹	۶	۳	۴
۲	۹		۱	۸	۴	۵		۳
۱	۶	۸	۵		۳	۴	۷	۹
۳	۵	۴	۹	۷		۲	۱	۸

۵-

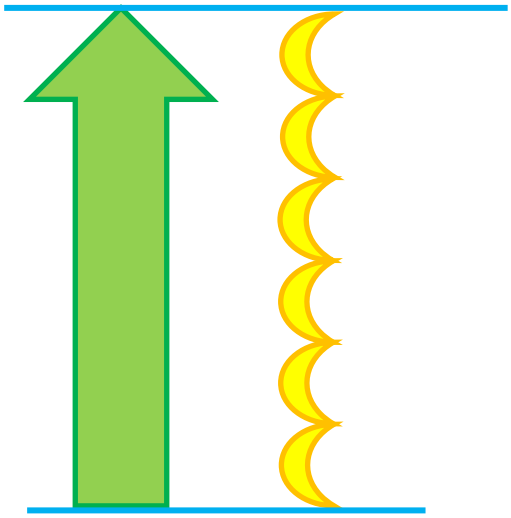

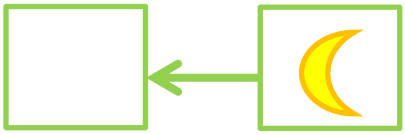

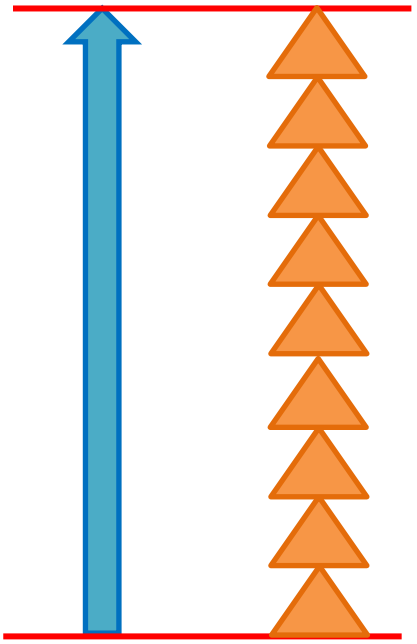

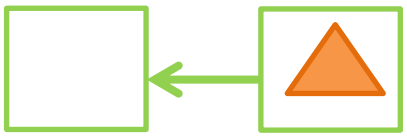

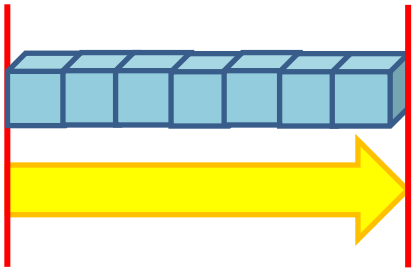

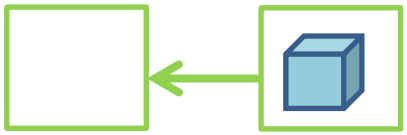

اندازه ی هر فلش پیکان چند شکل کوچک است؟

www.mandarsdaram.com

۶–

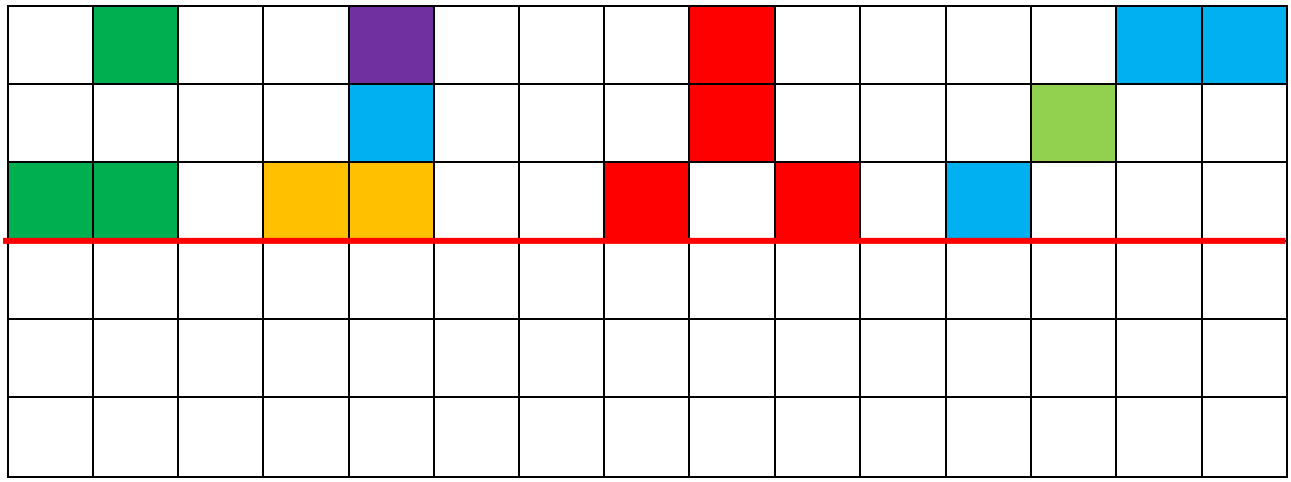

شکل زیر را طوری کامل کن که دو نیمه مثل هم باشد.

۷– در هر ردیف دور عدد کمتر خط بکش.

۸	۵	۴	۶
۳	۷	۸	۴
۸	۷	۶	۹

www.mandarsdaram.com