## نمونه سؤالات فصل هفتم ریاضی – اوّل دبستان

## معلّم : پگاه برزافشان

۱ –

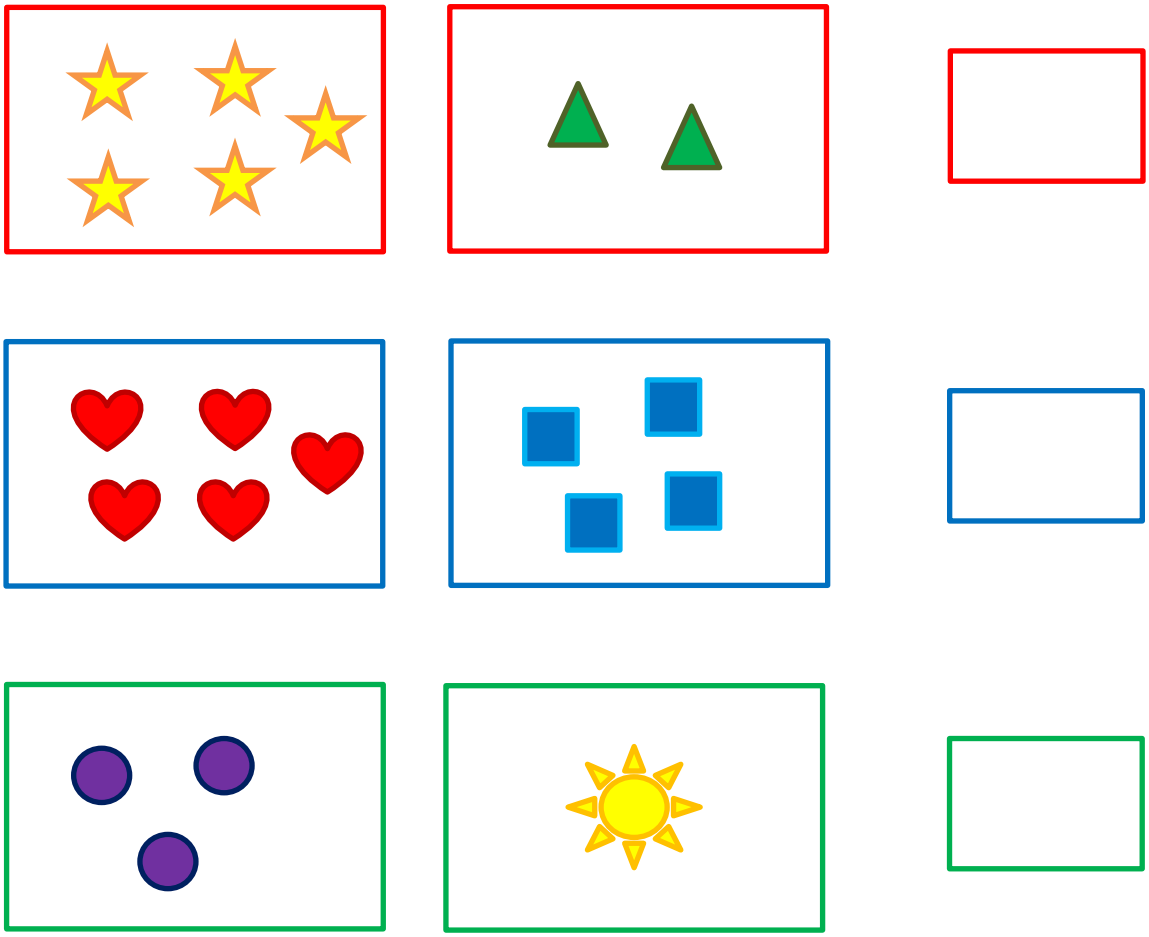

عزیزم به تعداد شکل های سمت راست از شکل های سمت چپ کم کن، سپس به تعدادی که باقی می ماند چوب خط بکش.

www.mandarsdaram.com

۲–

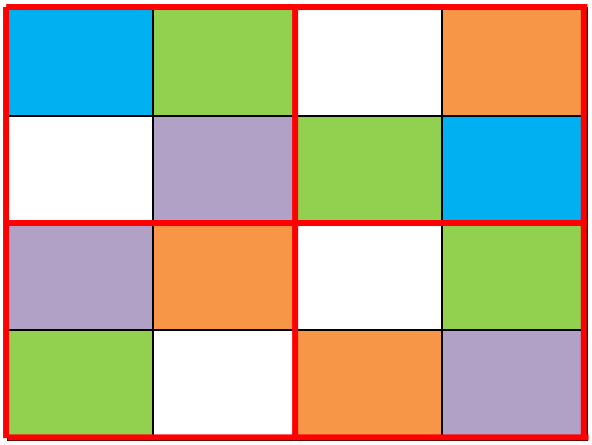

خانه های سفید مربّع شگفت انگیز زیر را با رنگ مناسب کامل کن .

۳–

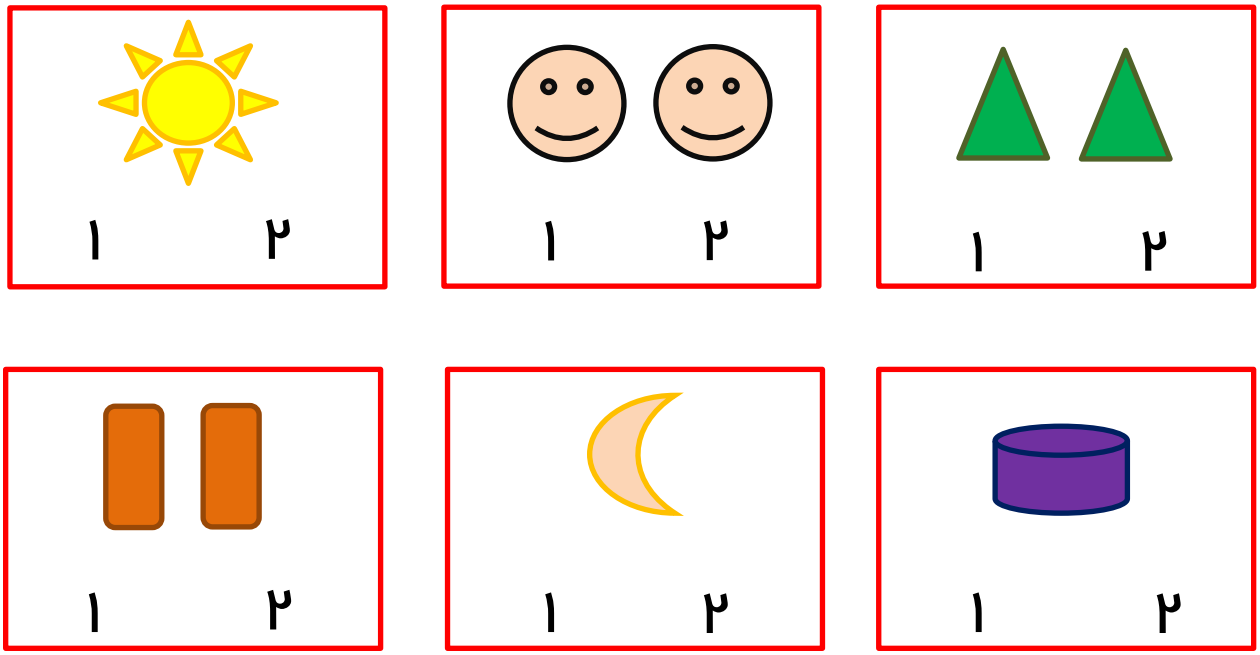

دلبندم دور عدد درست خط بکش.

www.mandarsdaram.com

۴-

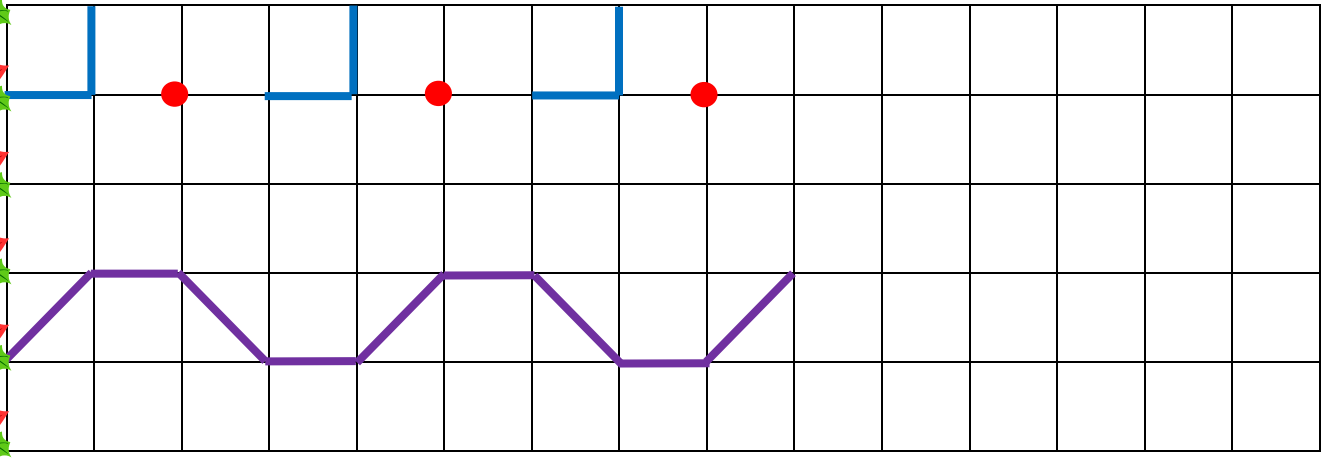

در هر ردیف الگو ها را به همان ترتیب ادامه بده.

۵-

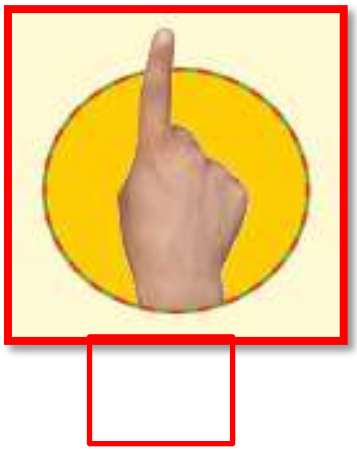

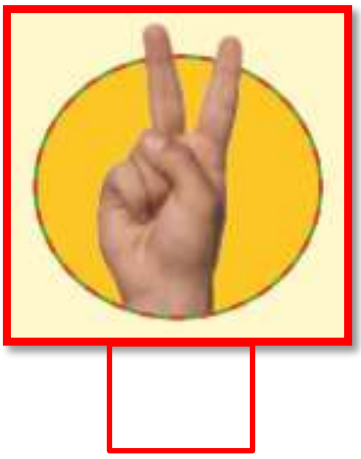

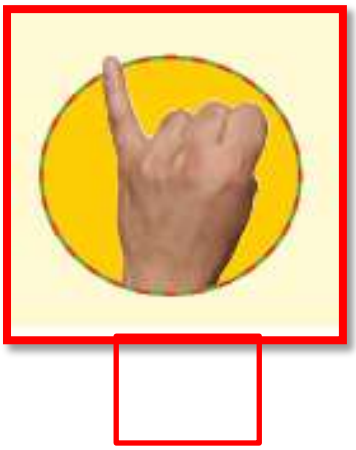

هر شکل چه عددی را نشان می دهد؟

۶–

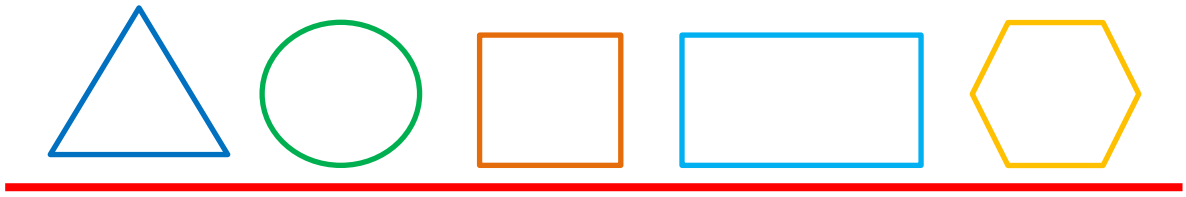

به کمک شابلون و با برگرداندن شابلون شکل های زیر را تکرار کن.