پاسخ نمونه سؤالات فصل یازدهم ریاضی – اوّل دبستان

معلّم : پگاه برزافشان

۱ –

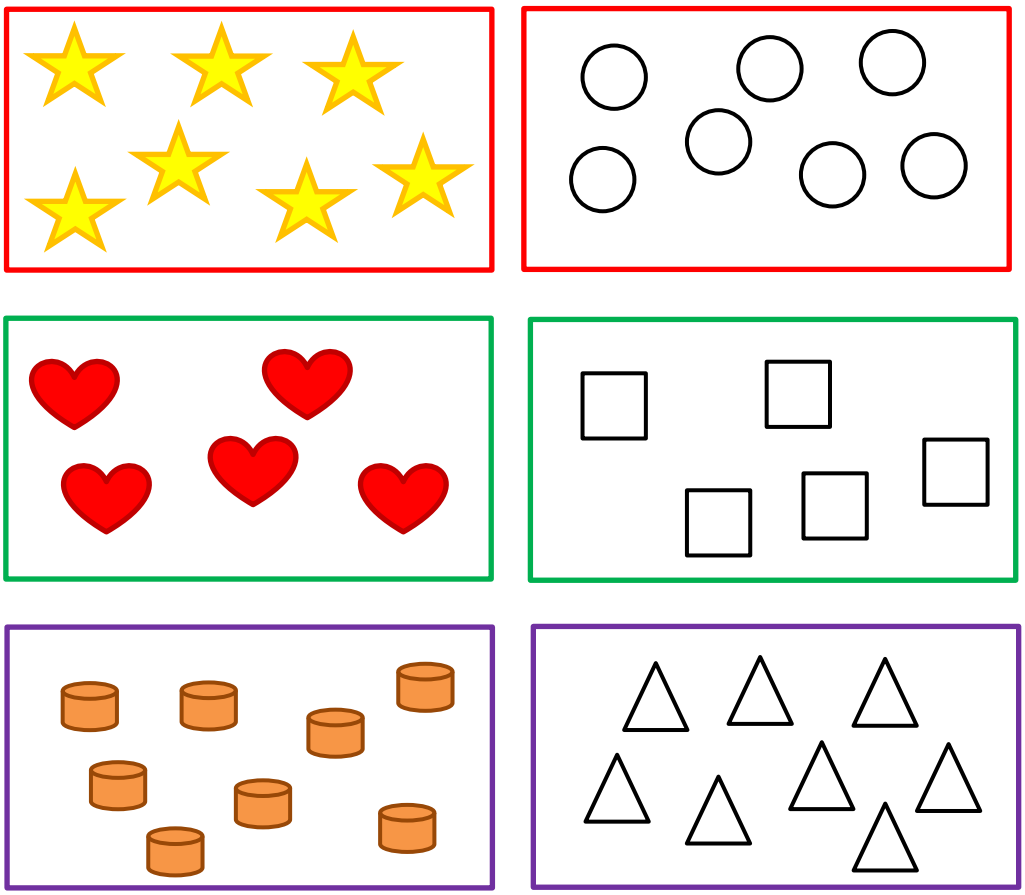

دلبندم در سمت راست آنقدر شکل بکش که تعداد آن با دسته ی سمت چپ برابر شود.

۲–

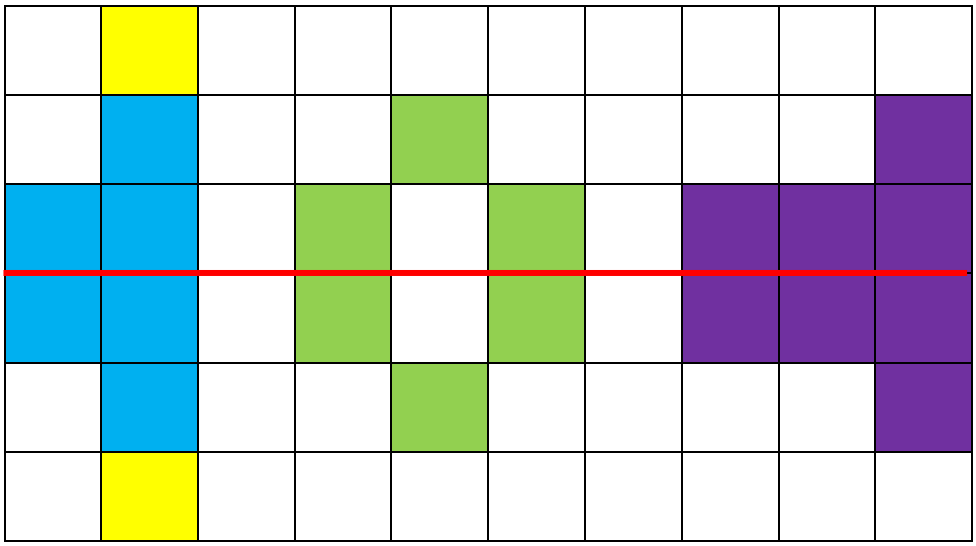

الگو را ادامه بده.

۳–

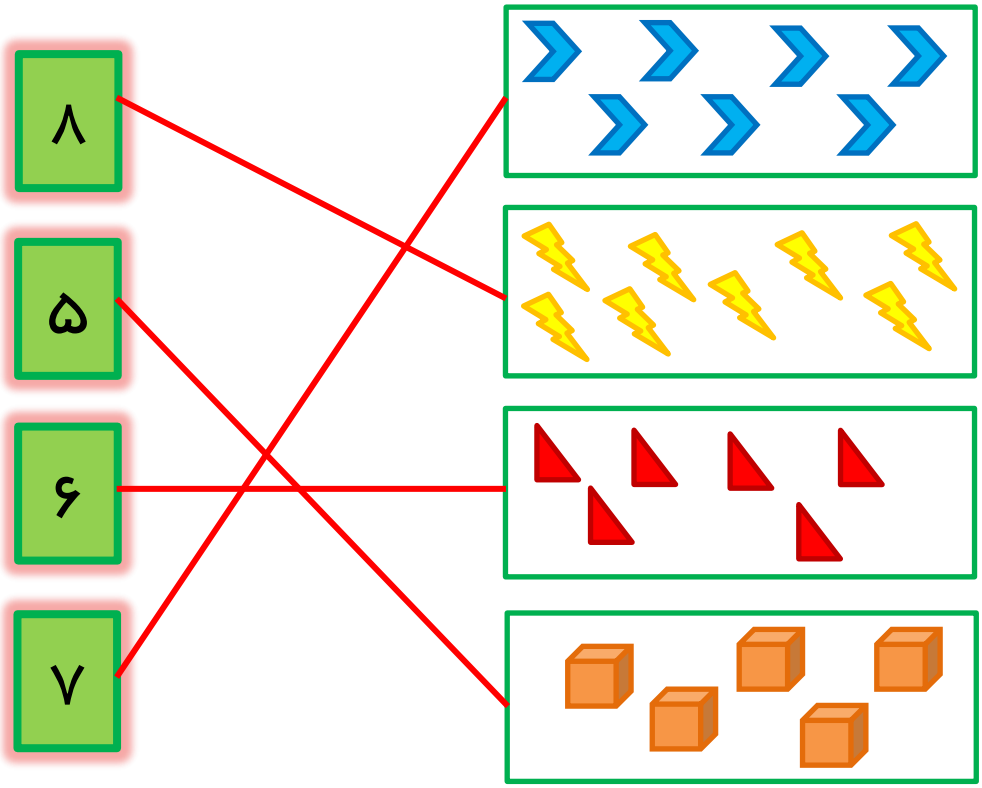

عزیزم هر عدد را به دسته ی مربوط به خودش وصل کن.

۴-

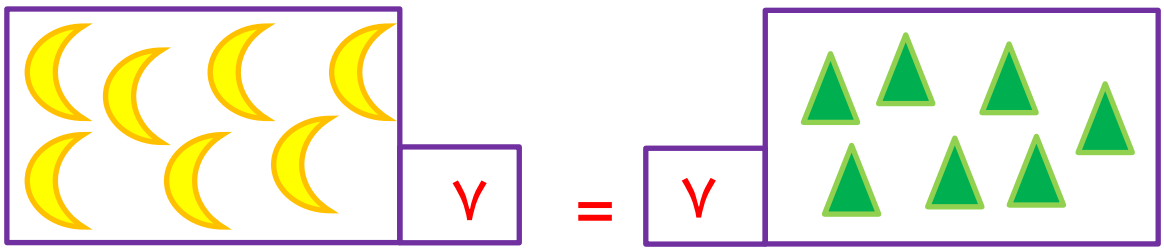

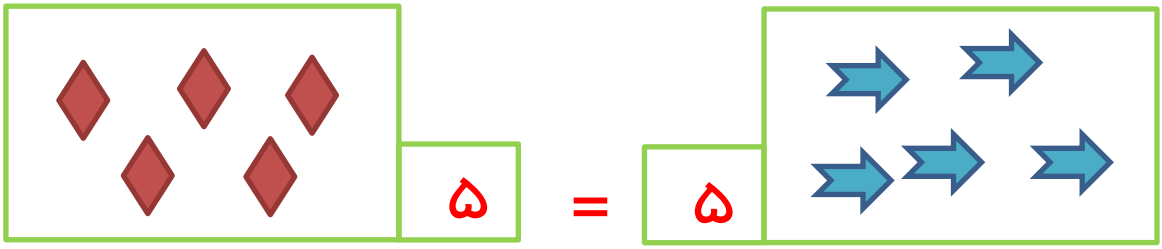

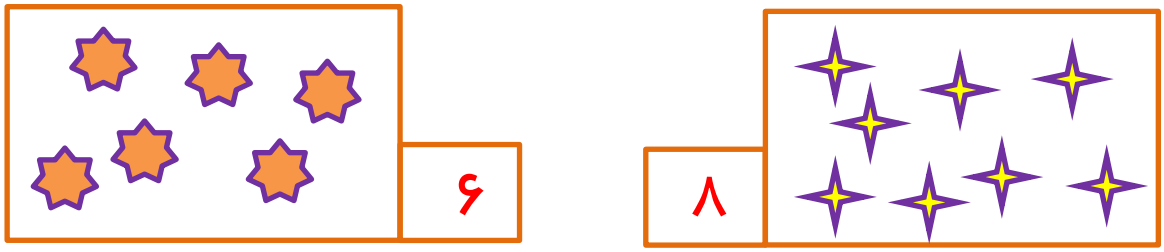

عدد هر قسمت را بنویس. اگر تعداد دو طرف برابر است علامت مساوی (=) بگذار.

۵-

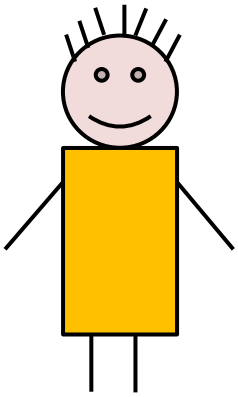

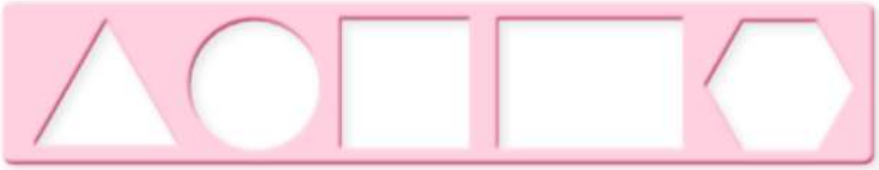

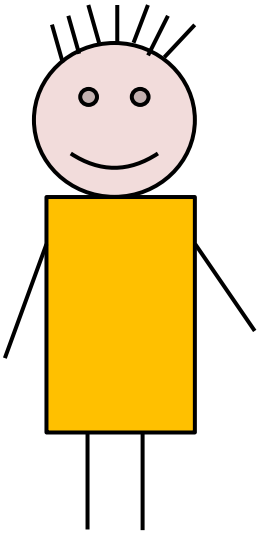

به کمک خط کش و شابلون نقاشی زیر را بکش.

۶-

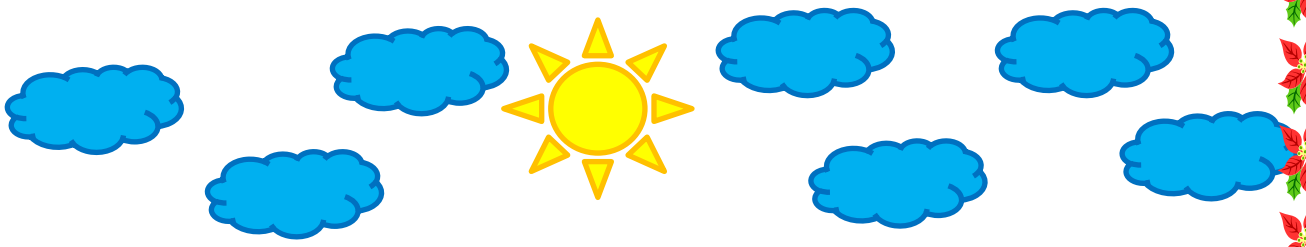

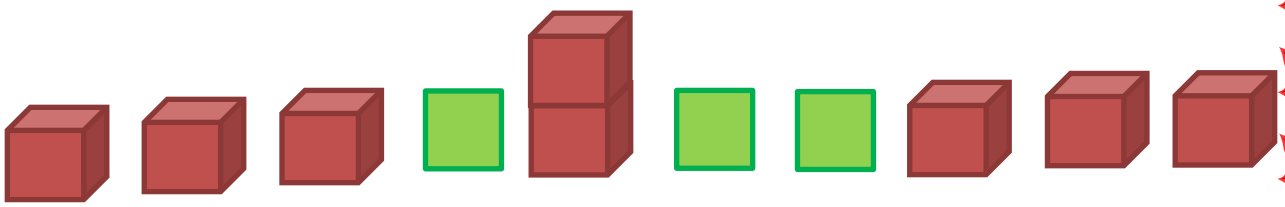

از هر شکل چند تا می بینی؟ عدد مربوط به آن را بنویس.

۱	۷	۳	۸

۷–

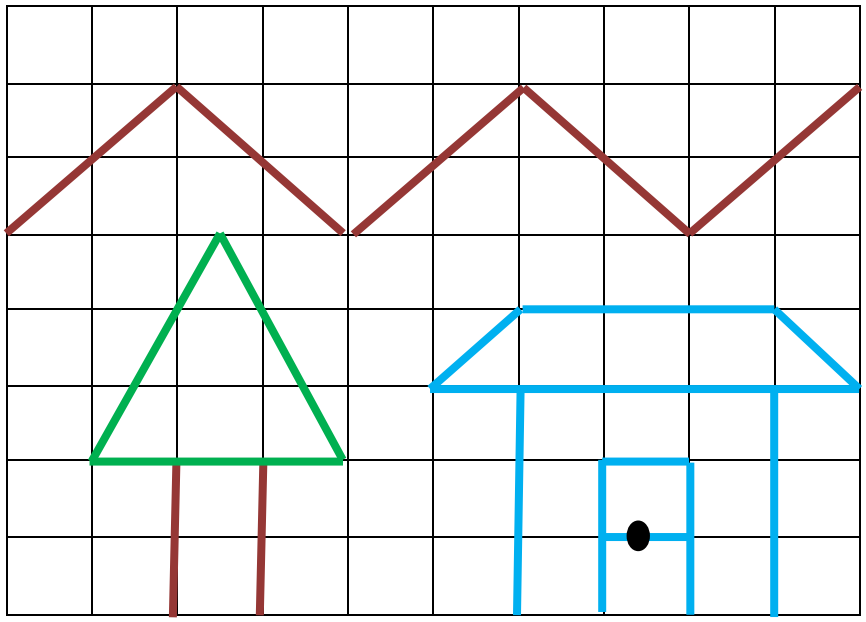

به کمک خط کش در صفحه شطرنجی پایین یک نقّاشی بکش.

(بچّه ها می توانند نقّاشی مورد نظر خود را در صفحه ی شطرنجی رسم کنند. نقّاشی زیر به عنوان نمونه رسم شده است.)

www.mandarsdaram.com