پاسخ نمونه سؤالات فصل دوازدهم ریاضی – اوّل دبستان

معلّم : پگاه برزافشان

۱ –

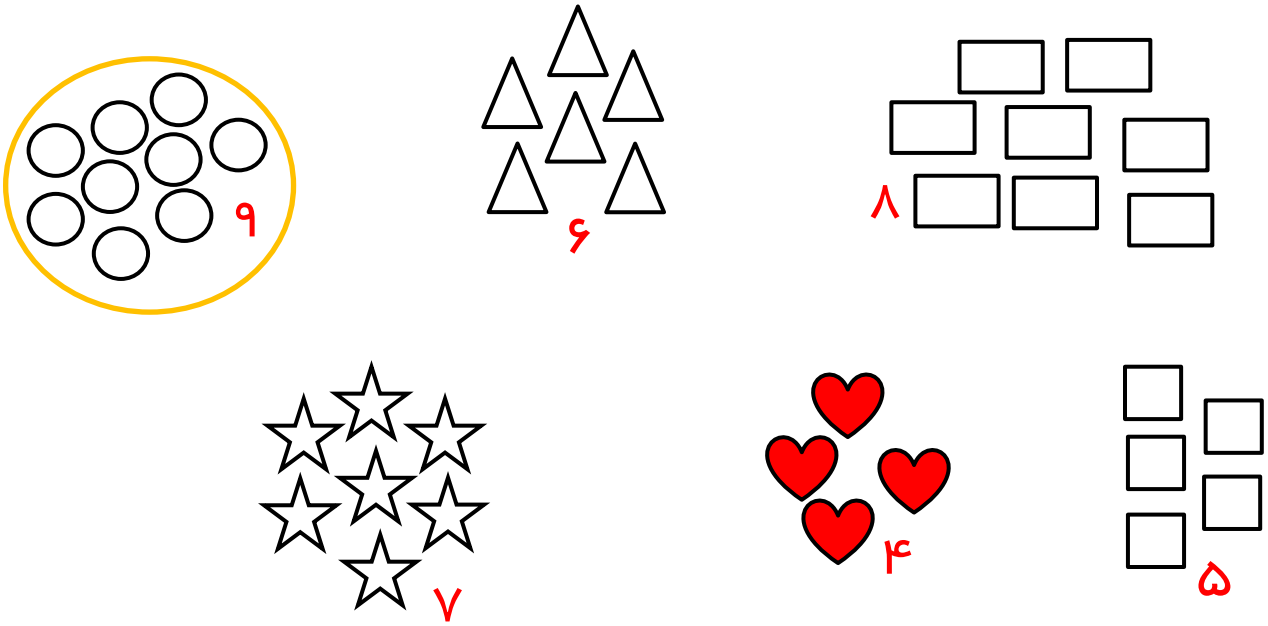

عزیزم عدد هر دسته را بنویس. حالا دور دسته ی بیشتر خط بکش و شکل های دسته ی کمتر را رنگ کن.

۲–

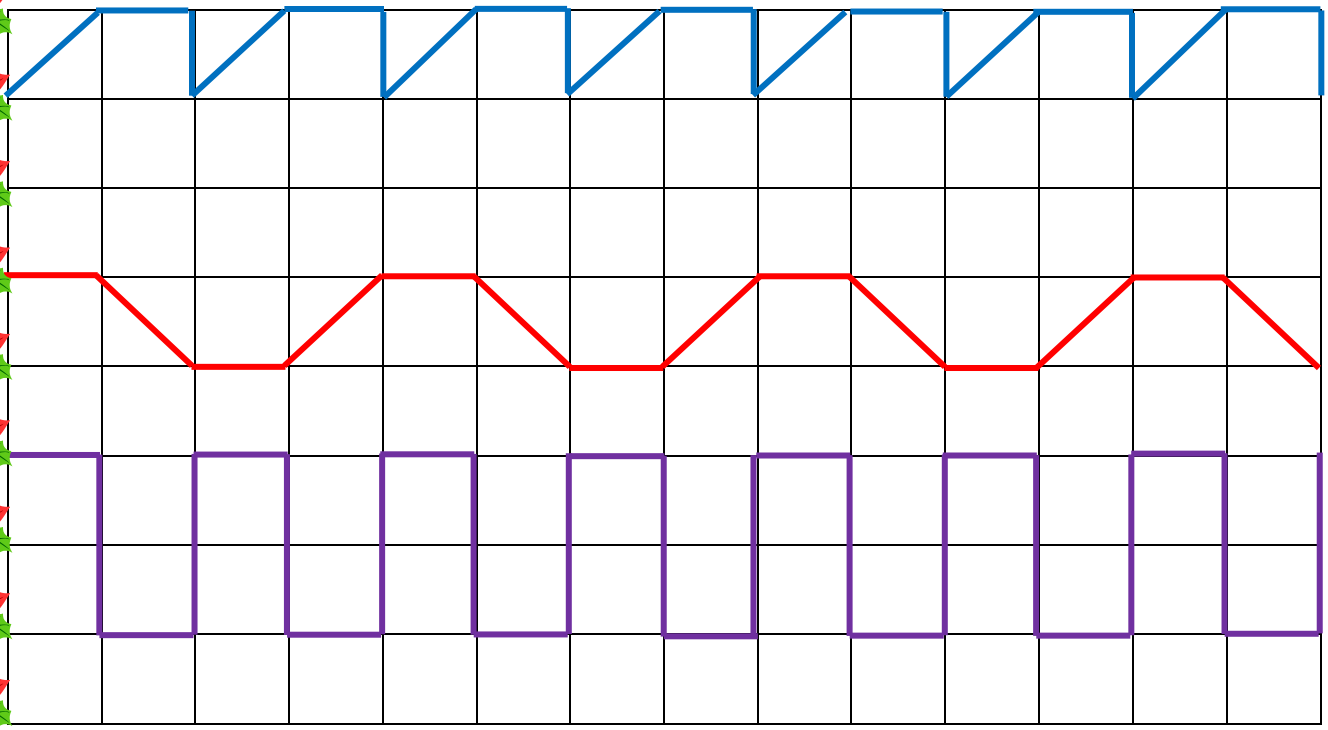

الگوی زیر را ادامه بده.

www.mandarsdaram.com

۳–

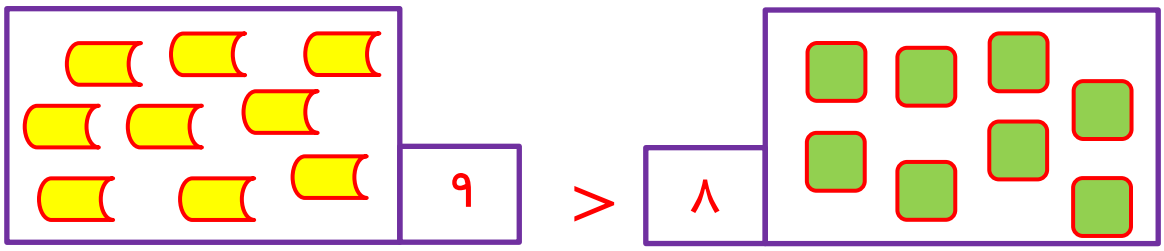

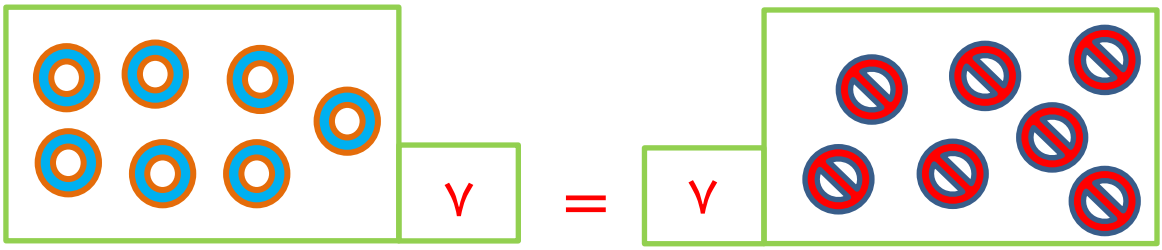

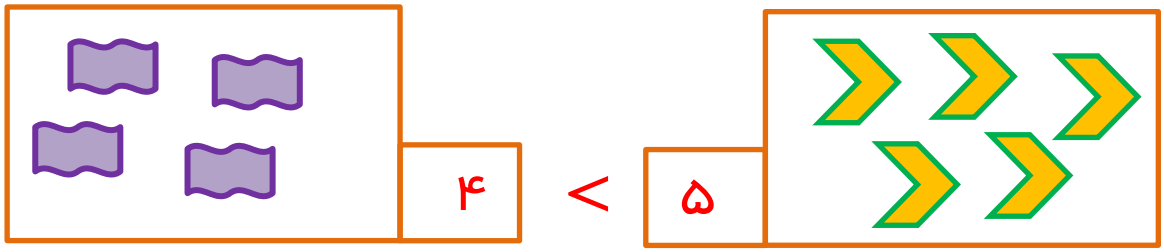

عدد هر دسته را بنویس و علامت کمتر– بیشتر یا مساوی قرار بده.

۴- جدول شگفت انگیز زیر را کامل کنید.

۶	۲	۹	۸	۳	۷	۱	۴	۵
۷	۸	۱	۴	۹	۵	۳	۲	۶
۴	۳	۵	۲	۶	۱	۸	۹	۷
۵	۷	۳	۶	۴	۲	۹	۸	۱
۹	۴	۶	۳	۱	۸	۷	۵	۲
۸	۱	۲	۷	۵	۹	۶	۳	۴
۲	۹	۷	۱	۸	۴	۵	۶	۳
۱	۶	۸	۵	۲	۳	۴	۷	۹
۳	۵	۴	۹	۷	۶	۲	۱	۸

۵-

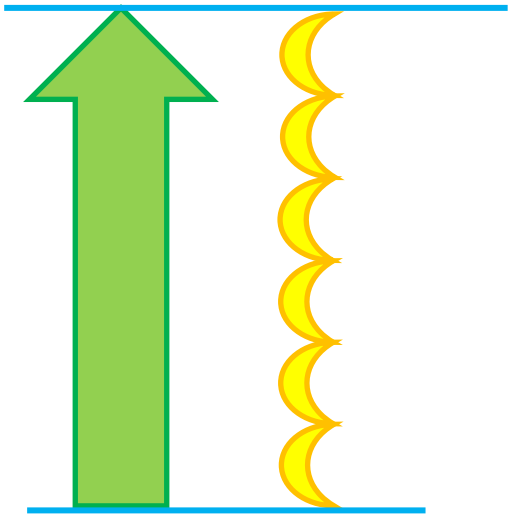

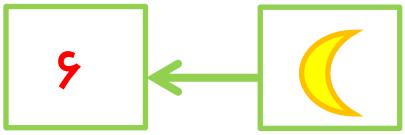

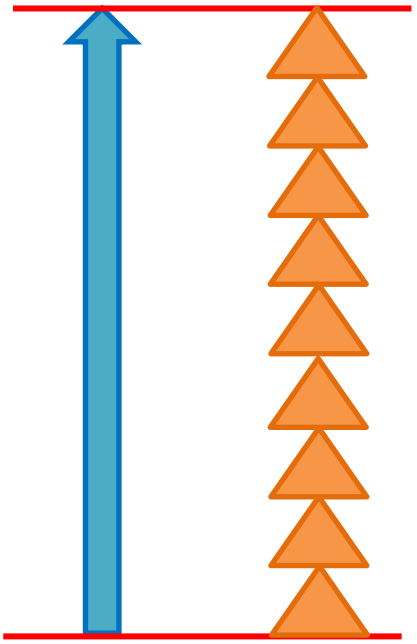

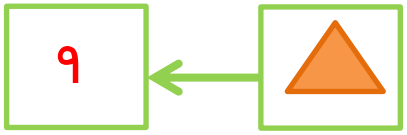

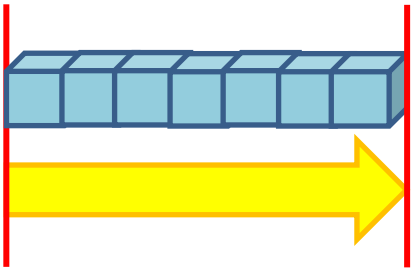

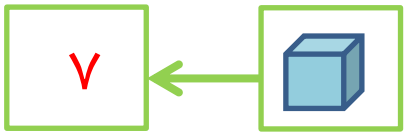

اندازه ی هر فلش پیکان چند شکل کوچک است؟

www.mandarsdaram.com

۶–

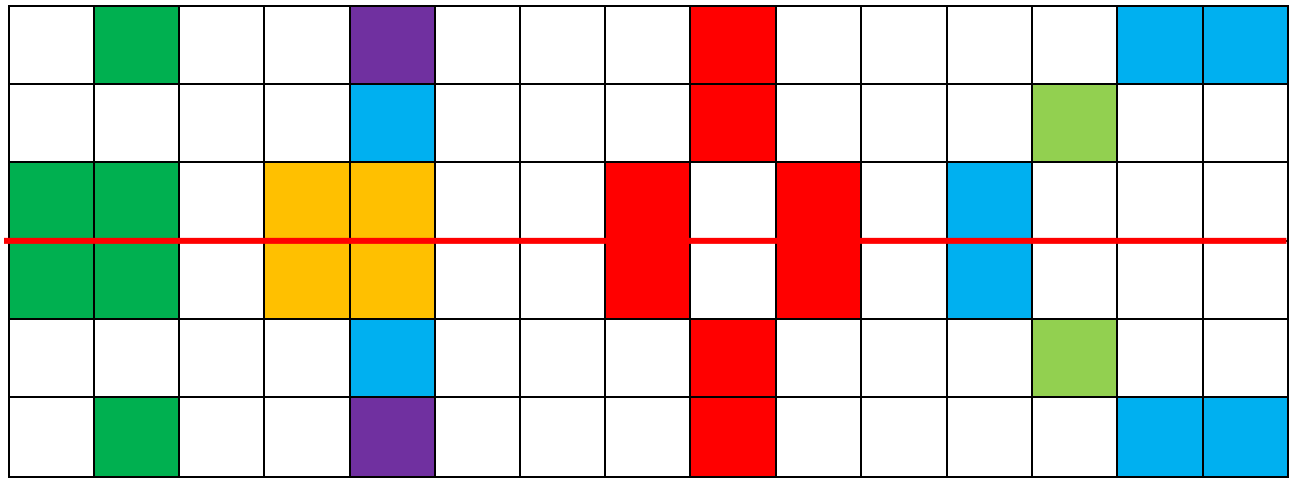

شکل زیر را طوری کامل کن که دو نیمه مثل هم باشد.

۷– در هر ردیف دور عدد کمتر خط بکش.

۸	۵	۴	۶
۳	۷	۸	۴
۸	۷	۶	۹

www.mandarsdaram.com